Problème 5

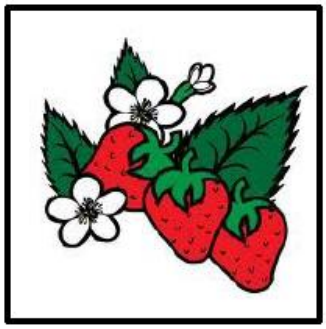
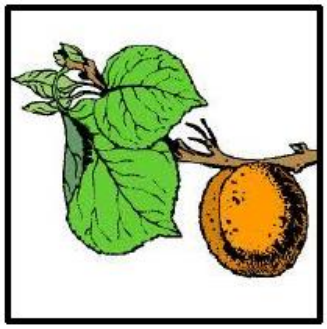
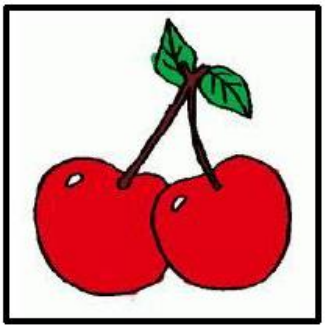

Lucie a acheté des fruits au marché.
Ils n'ont pas de noyaux.

Quels fruits a-t-elle achetés ?

Problème 6

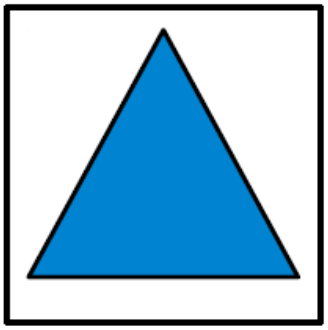
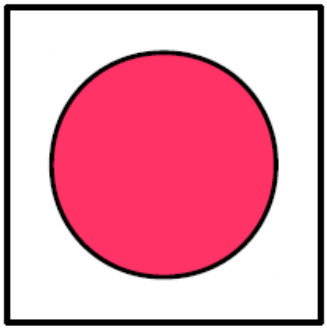
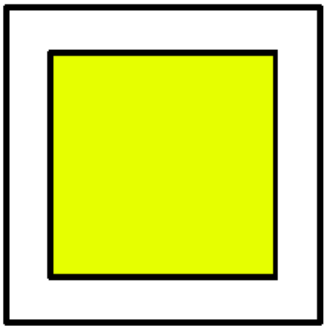

Observe bien ces 3 formes.
Je choisis celle qui n'a pas de côté.

Quelle est cette forme ?