PROBLEME 16

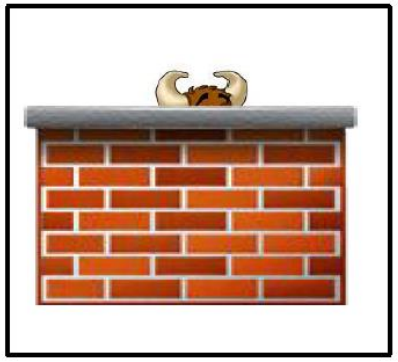

Combien y a-t-il de taureaux cachés derrière le mur ?

PROBLEME 17

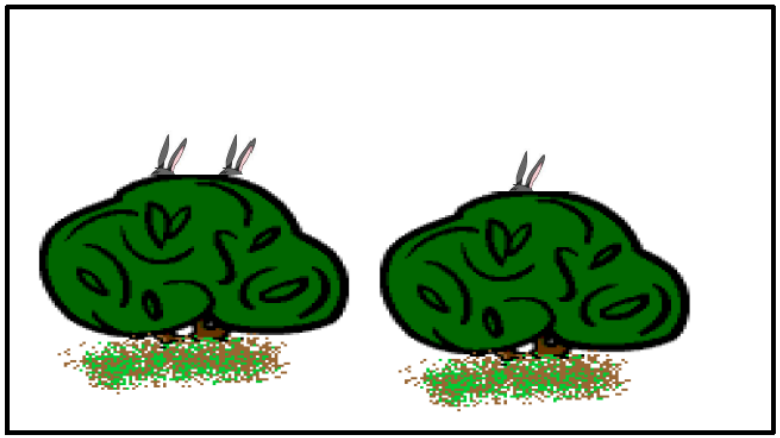

Combien de lapins se cachent derrière la haie ?

PROBLEME 18

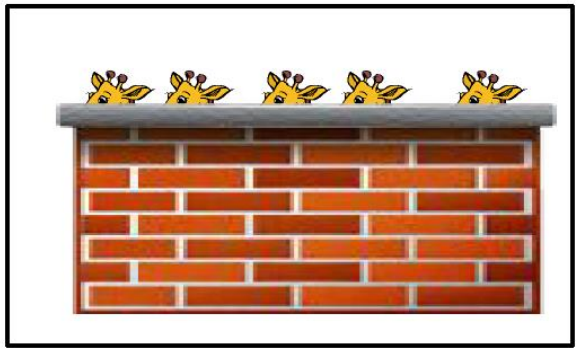

Combien de girafes sont cachées derrière le mur ?

PROBLEME 19

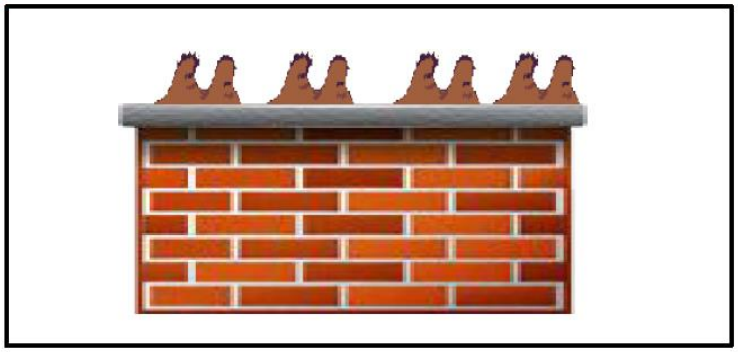

Combien de chameaux sont cachés derrière le mur ?