PROBLEME 20

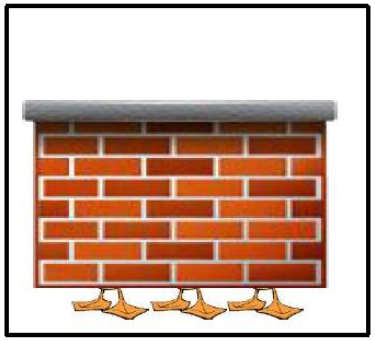

Combien de canards sont cachés derrière le mur ?

PROBLEME 21

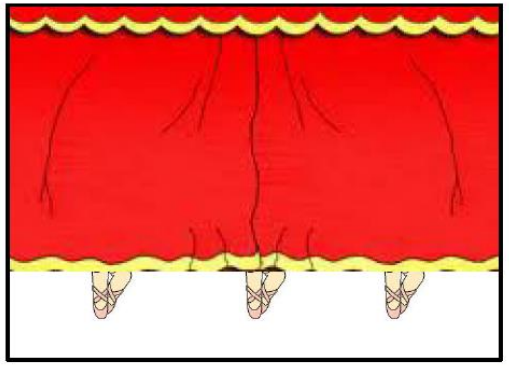

Combien de danseuses sont cachées derrière le rideau ?

PROBLEME 22

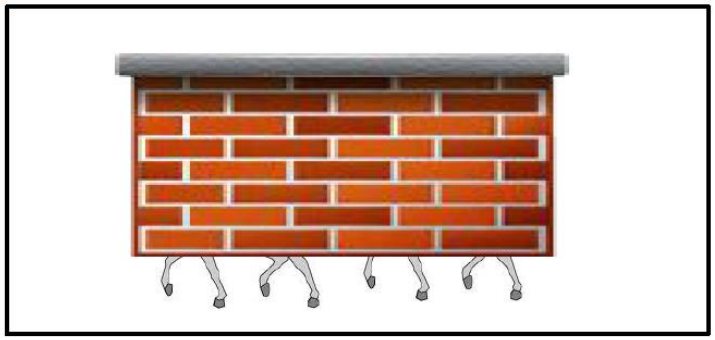

Combien de chevaux sont cachés derrière le mur ?

PROBLEME 23

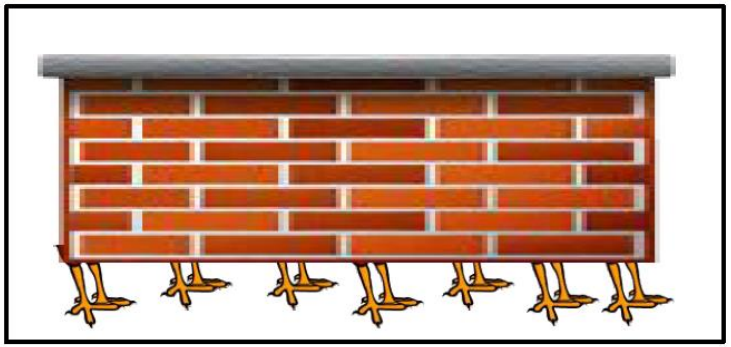

Combien y a-t-il de coqs cachés derrière le mur ?